nome classe data

A forma di...

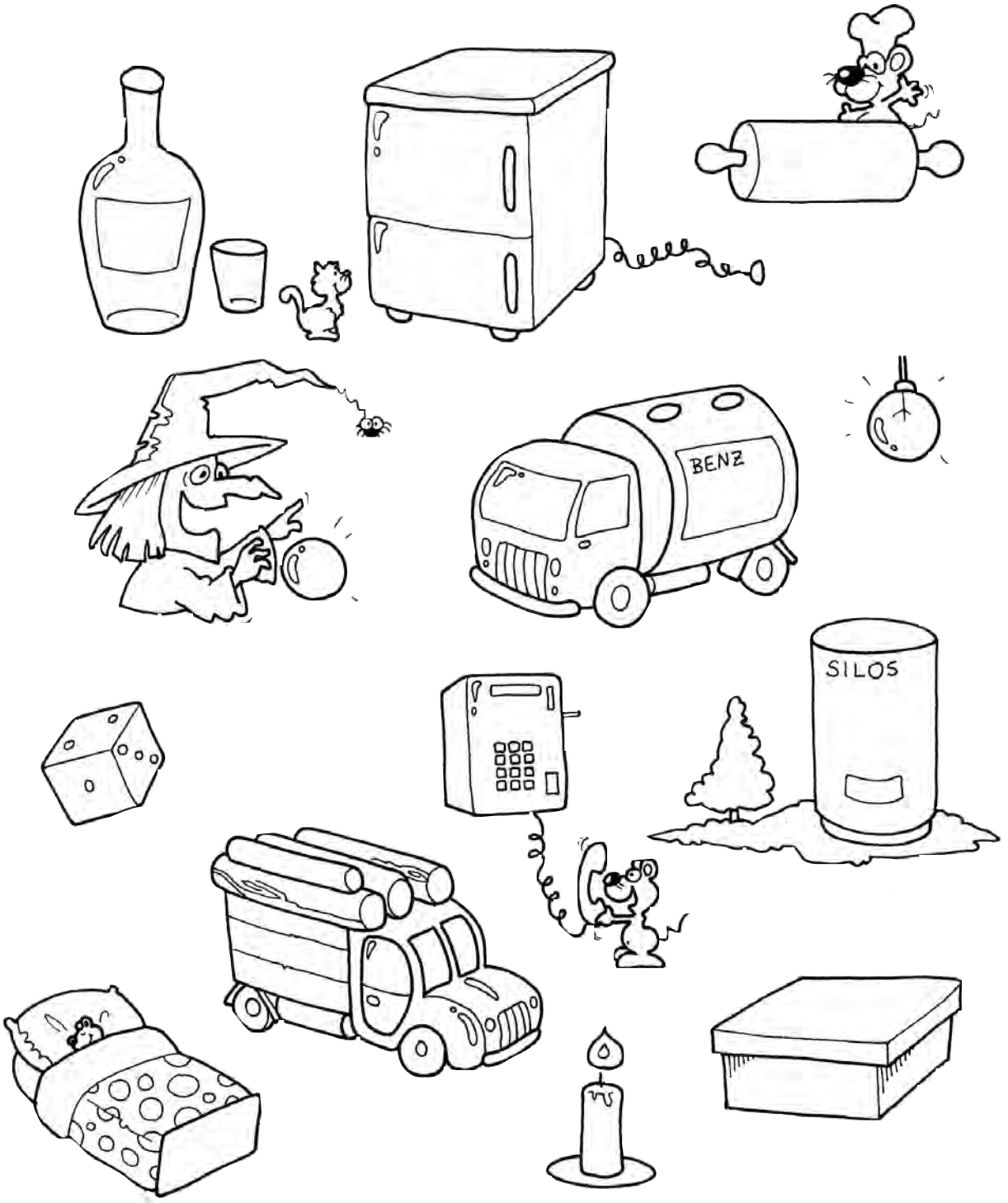

1 Osserva e colora seguendo le indicazioni.

- Gli oggetti a forma di **cilindro** di verde.
- Gli oggetti a forma di **parallelepipedo** di rosa.
- Gli oggetti a forma di **sfera** di azzurro.

© Pearson Italia S.p.A.

nome classe data

La tabella dei solidi

1 Completa la tabella colorando il riquadro solo dove si verifica la relazione "**avere almeno una superficie a forma di...**".

	cubo				
	parallelepipedo				
	piramide quadrata				
	piramide triangolare				
	prisma triangolare				
	prisma esagonale				
	cono				
	cilindro				
	sfera				

2 Completa la tabella colorando il riquadro solo dove si verifica la relazione "**avere almeno due facce a forma di...**".

	cubo				
	parallelepipedo				
	piramide quadrata				
	piramide triangolare				
	prisma triangolare				
	prisma esagonale				
	cono				
	cilindro				
	sfera				

© Pearson Italia S.p.A.

nome classe data

Angoli

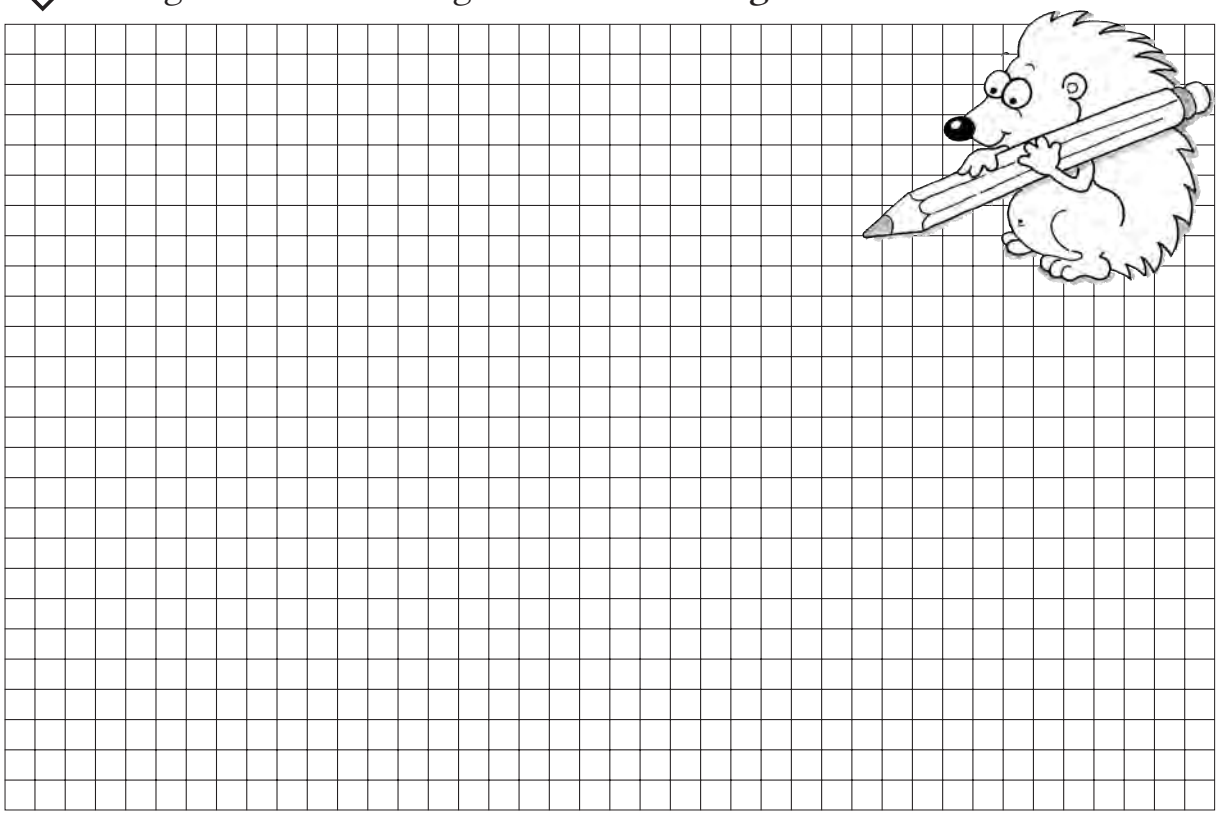

1 Disegna con matita e righello almeno 5 **angoli**.

2 Leggi e osserva.

Gli angoli che hai disegnato hanno tutti alcuni elementi in comune:

- ognuno ha due segmenti, ma possono essere anche due semirette: i **lati**
- un centro di rotazione: il **vertice**
- una parte di piano percorsa da uno dei due lati durante la rotazione: la **regione angolare**
- la freccia che indica il **verso** della rotazione.

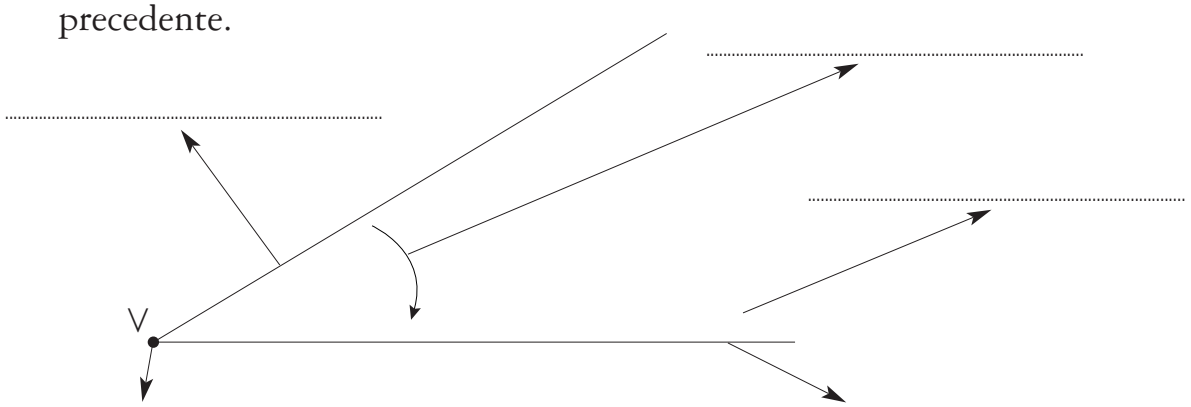

3 Ora sistema al posto giusto i termini scritti in grassetto nella descrizione precedente.

© Pearson Italia S.p.A.

nome **classe** **data**

Angoli

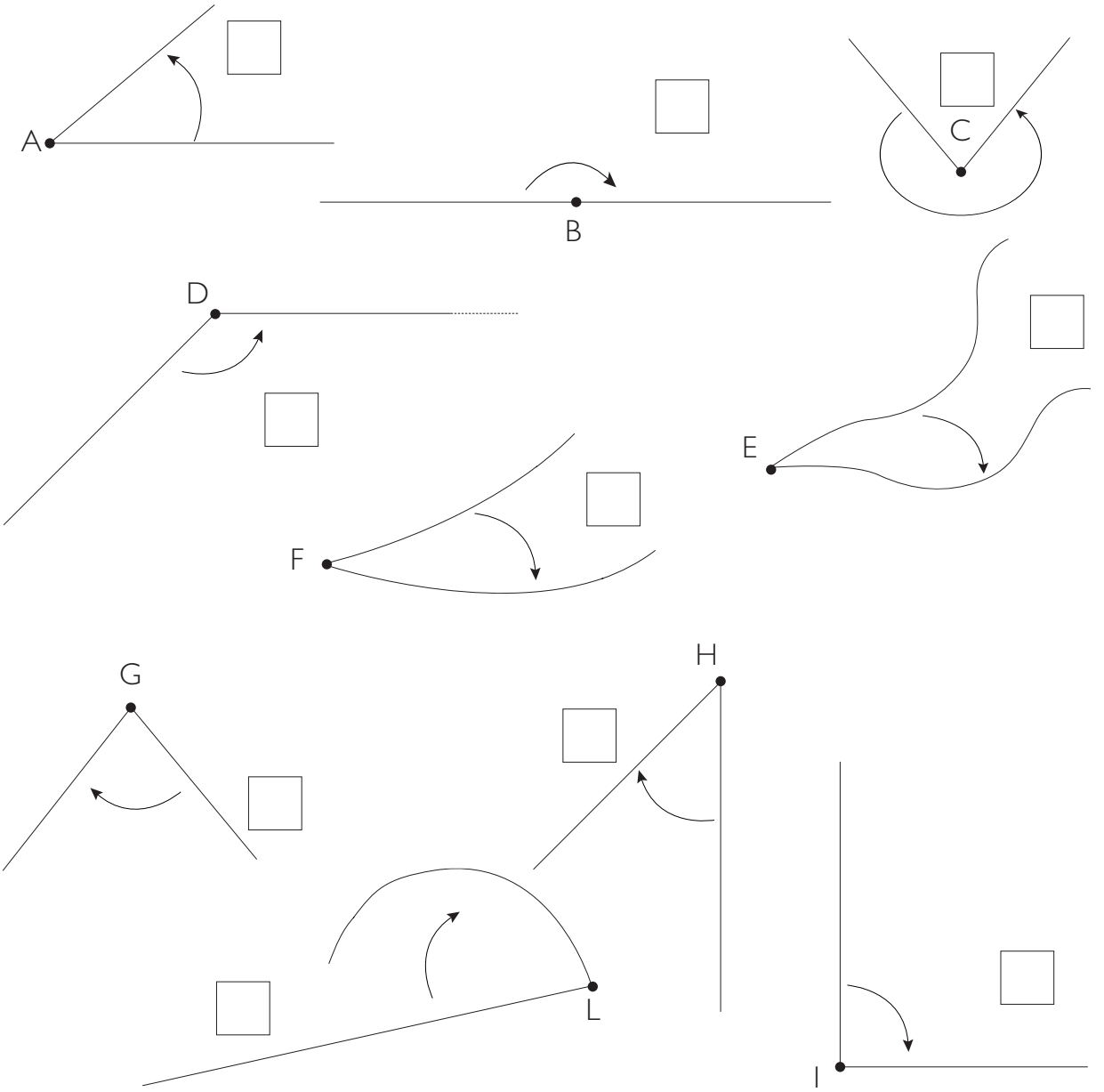

1 Osserva questi disegni. Alcuni di essi **non** sono **angoli**: segnali colorando di rosso il quadratino.

2 Per ogni disegno segnato, spiega i motivi della tua scelta.

- Ho segnato i disegni:

A	B	C	D	E	F	G	H	I	L

perché .....

.....

3 Colora di giallo la **regione angolare** di **ogni angolo** individuato.

© Pearson Italia S.p.A.